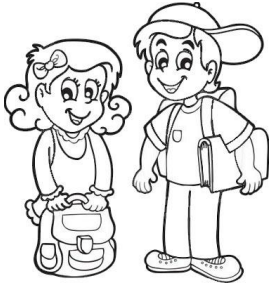

نام نو آموز: **تاریخ:**

نام مربی: **مفاهیم ریاضی**

مفهوم روی-زیر

❖ **وسایل زیر میز را رنگ بزن.**

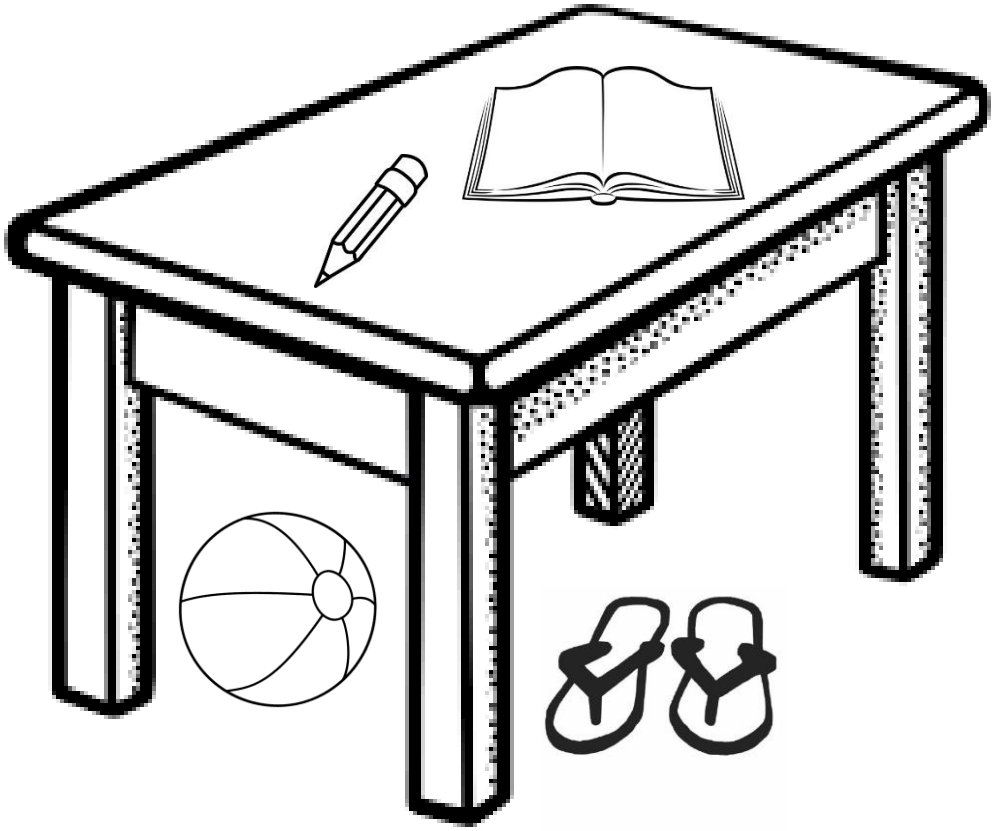

❖ **چند زنبور روی گل ها نشستند؟ آن ها را رنگ بزن.**

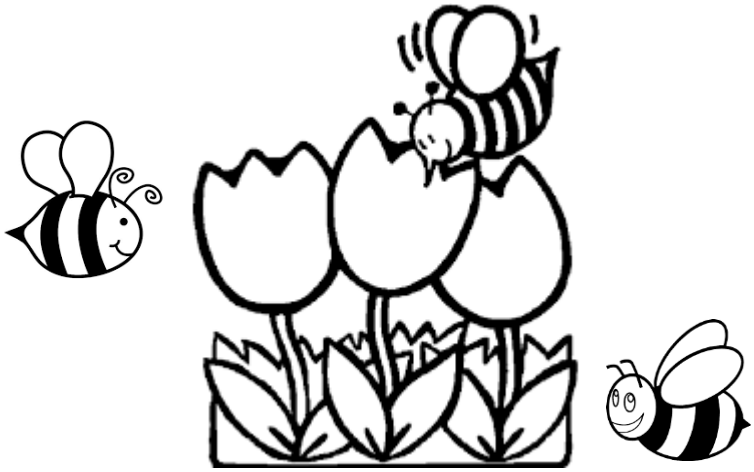

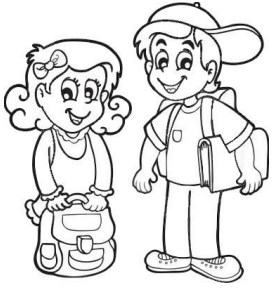

نام نو آموز: **تاریخ:**

نام مربی: **مفاهیم ریاضی**

بالا و پایین

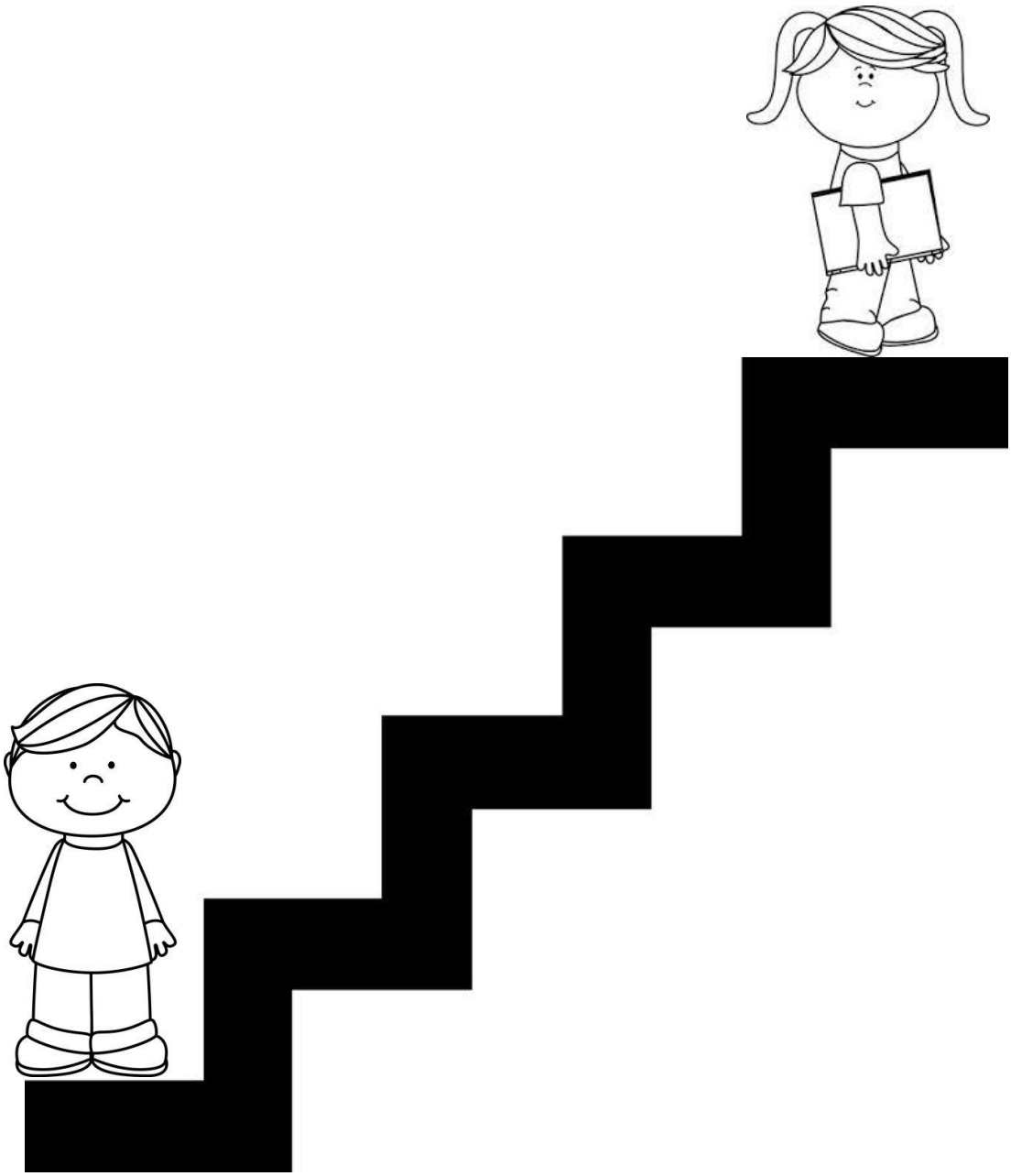

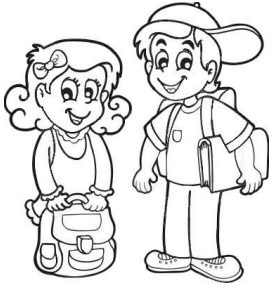

- **کودک بالای پله را رنگ کن و زیر کودک پایین پله خط راست بکش.**

نام نو آموز: **تاریخ:**

نام مربی: **مفاهیم ریاضی**

بلند کوتاه هم اندازه

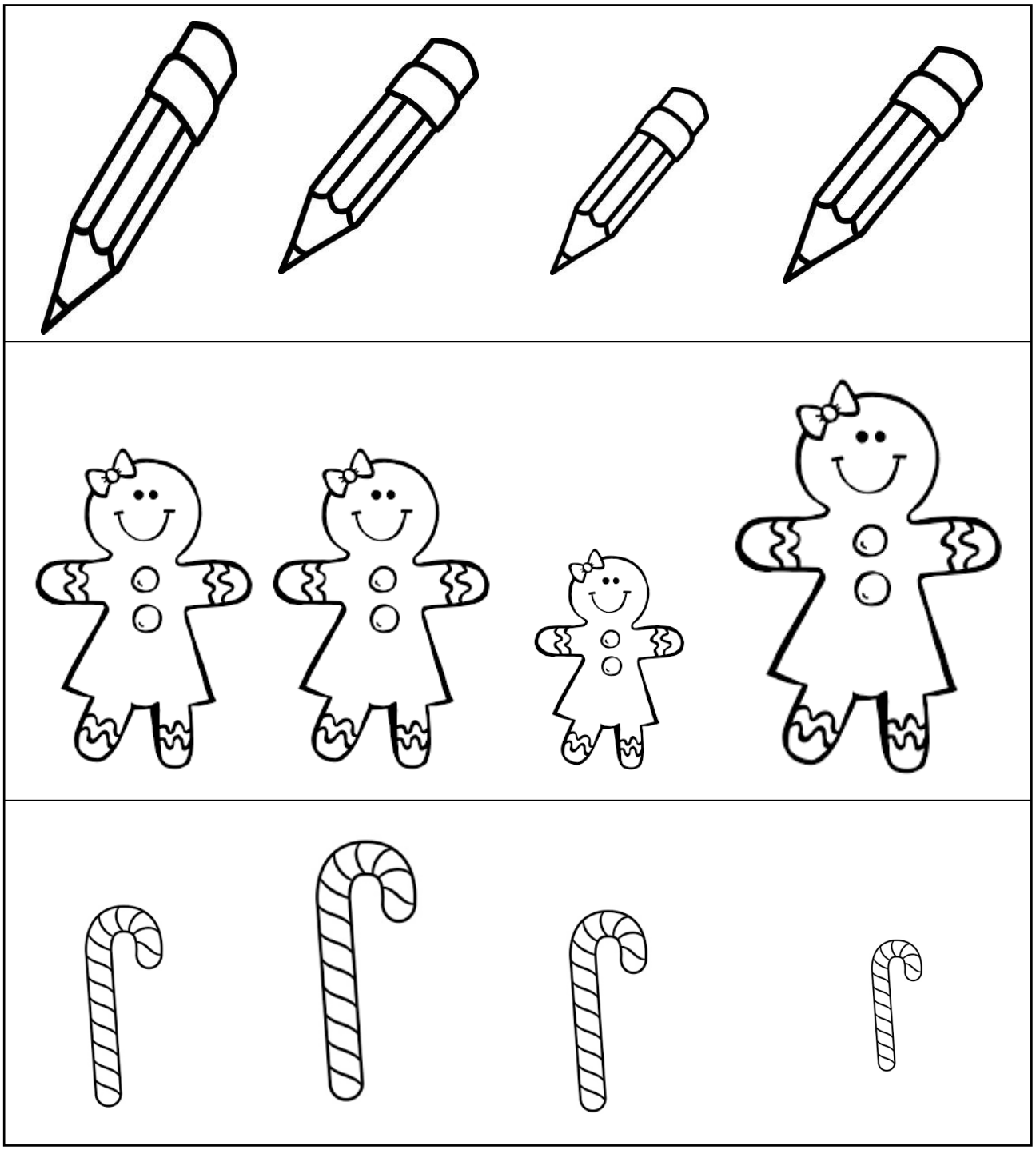

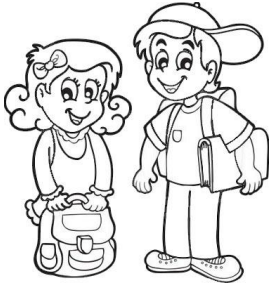

❖ **در هر ردیف شکل های بلند را آبی کوتاه را قرمز و دو شکل هم اندازه را سبز کن.**

نام نو آموز: **تاریخ:**

نام مربی: **مفاهیم ریاضی**

داخل – خارج

❖ **تخم مرغ های داخل سبد را رنگ بزن.**

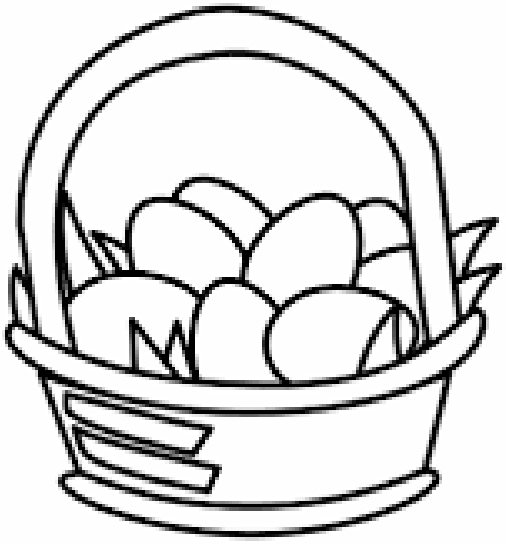

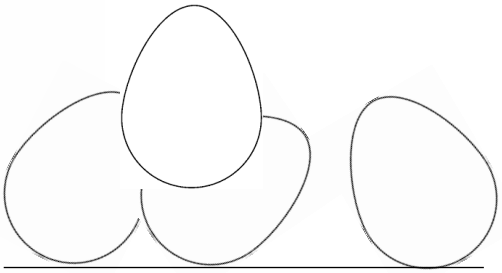

❖ **داخل چند لیوان آب هست؟ زیر آن ها خط راست بکش.**

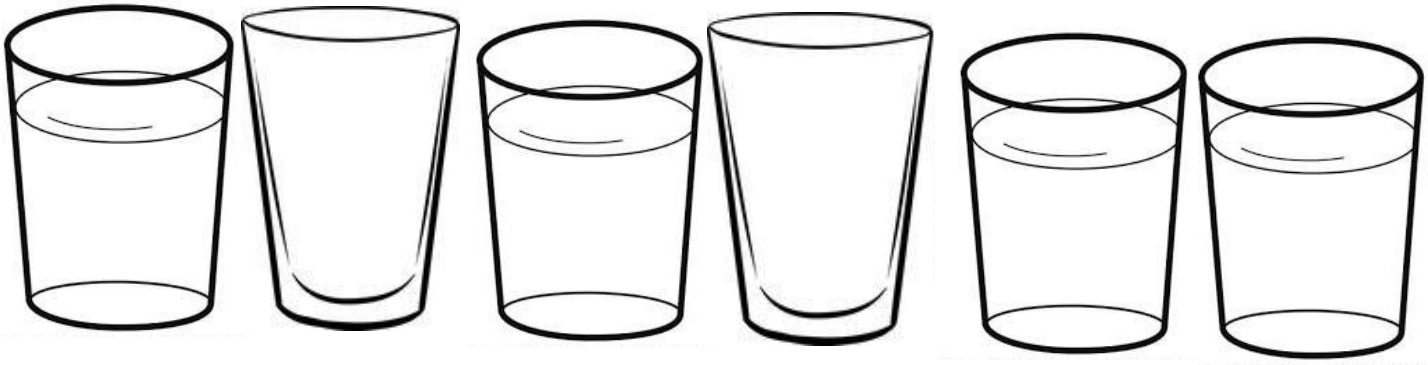

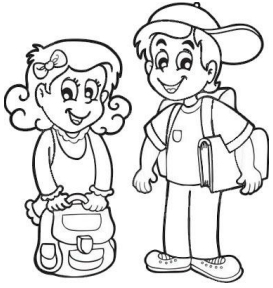

نام نو آموز: **تاریخ:**

نام مربی: **مفاهیم ریاضی**

بزرگ-کوچک

❖ **حیوانات زیر کوچک هستند.آن ها را نام ببر و محل زندگی هر کدام را بگو.**

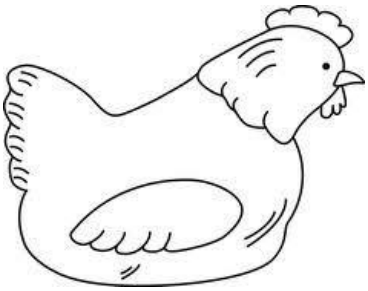

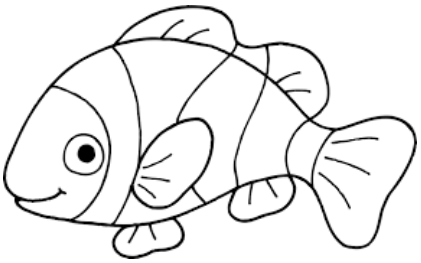

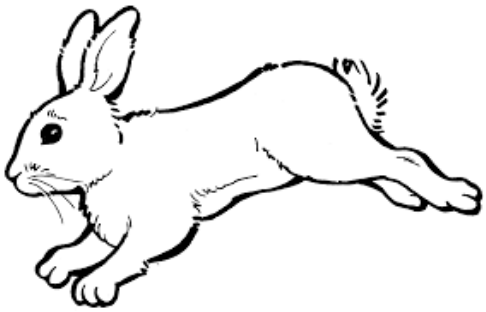

❖ **این حیوانات بزگ هستند ،آن ها را نام ببر و بگو در کجا زندگی می کنند.**

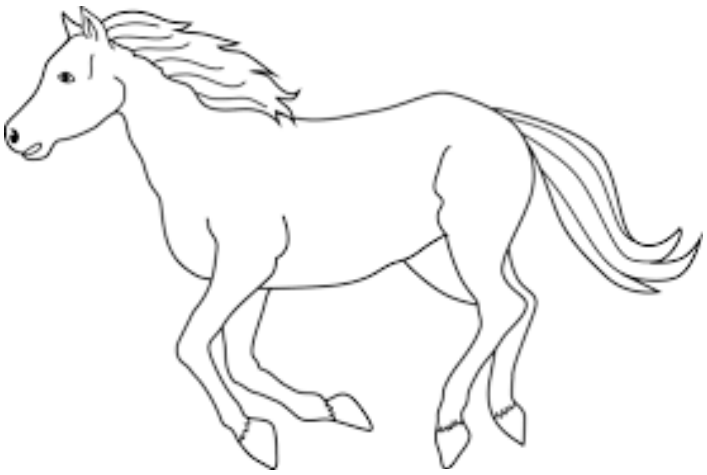

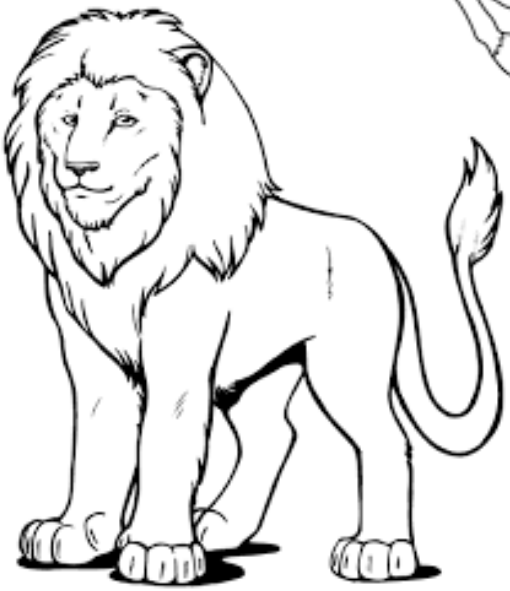

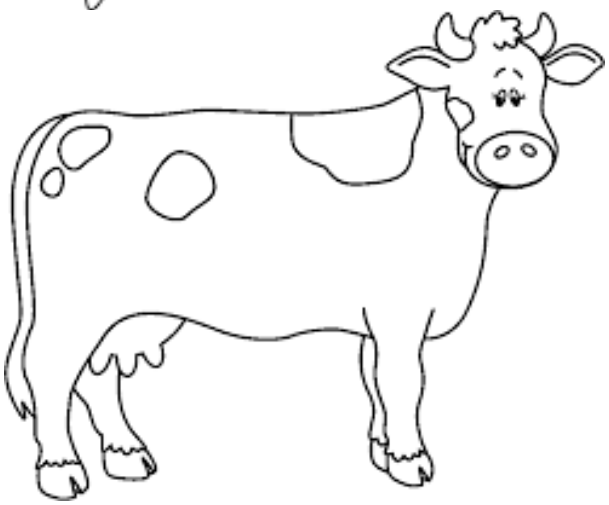

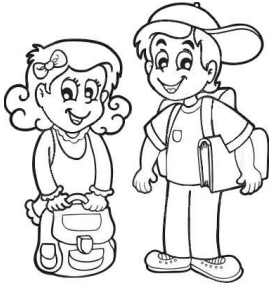

نام نو آموز: **تاریخ:**

نام مربی: **مفاهیم ریاضی**

راست-چپ

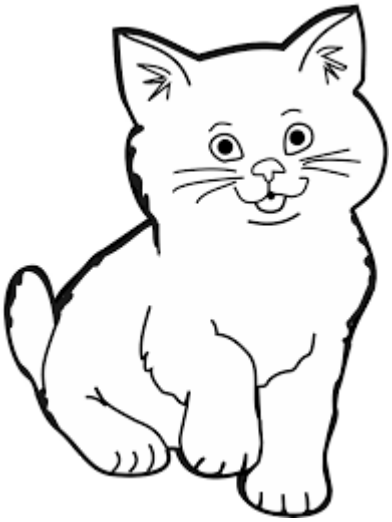

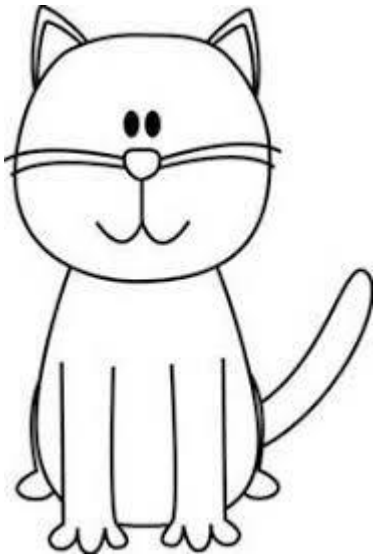

❖ **گربه سمت چپ را رنگ بزن.**

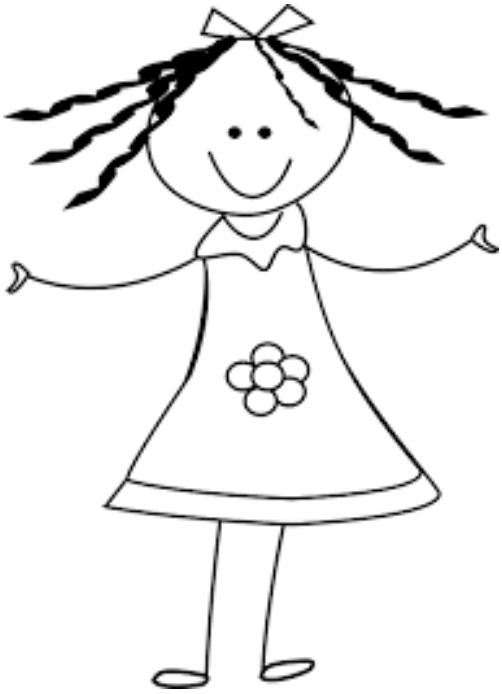

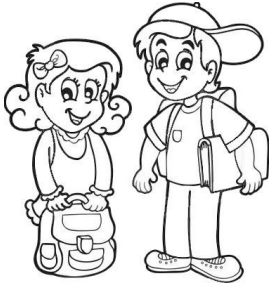

❖ **دختر کوچولو خیلی دوست داره یه کیف داشته باشه . در دست راستش یک کیف نقاشی کن.**

نام نو آموز: **تاریخ:**

نام مربی: **مفاهیم ریاضی**

سبک-سنگین

❖ **کدام حیوان از همه سنگین تره؟ رنگ بزن.**

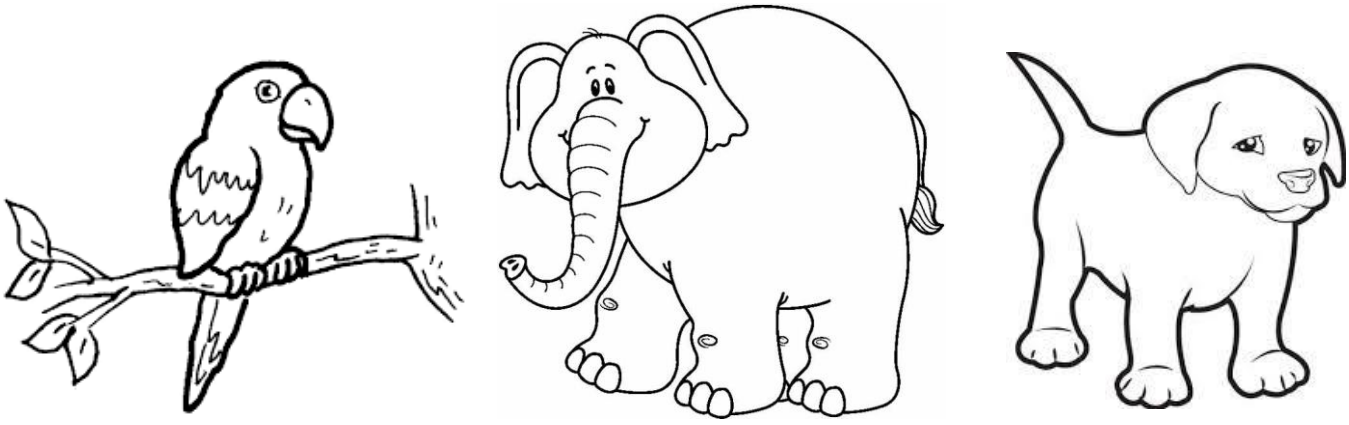

❖ **کدام میوه از همه سبک تره؟ رنگ بزن.**

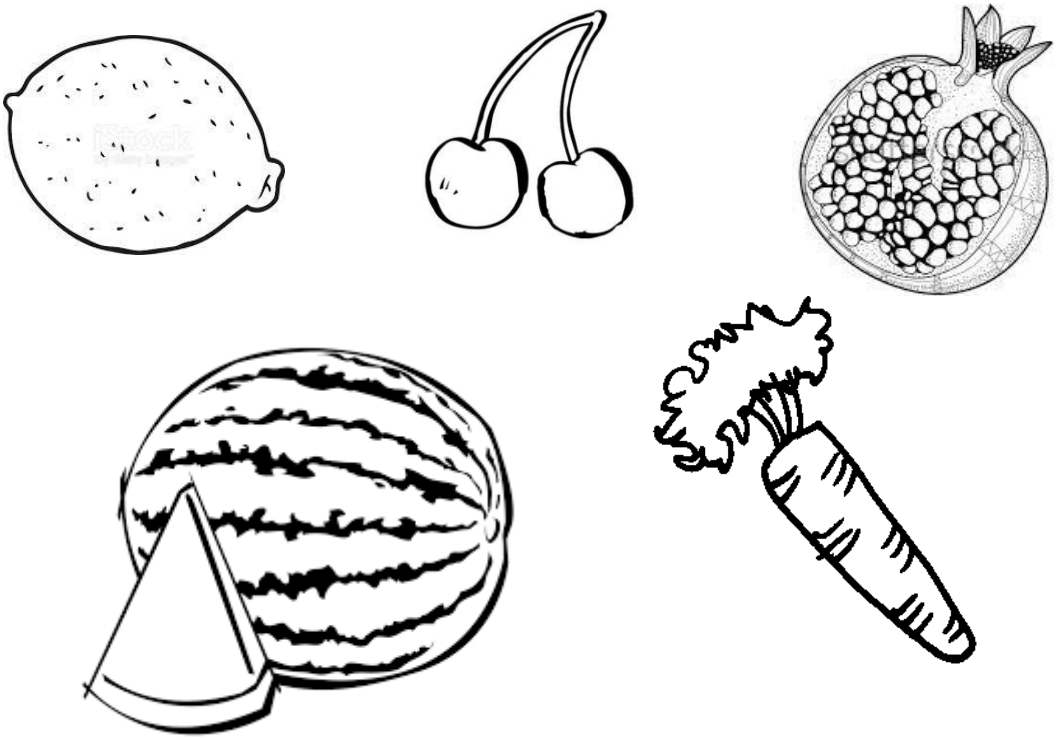

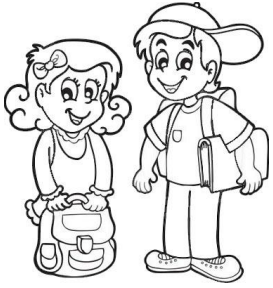

نام نو آموز: **تاریخ:**

نام مربی: **مفاهیم ریاضی**

باز-بسته

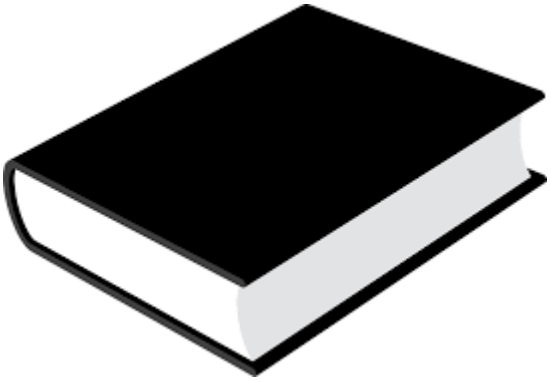

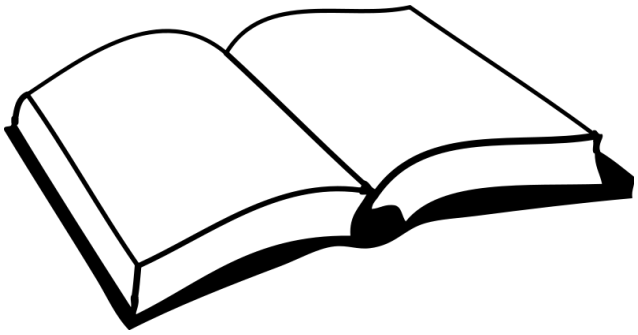

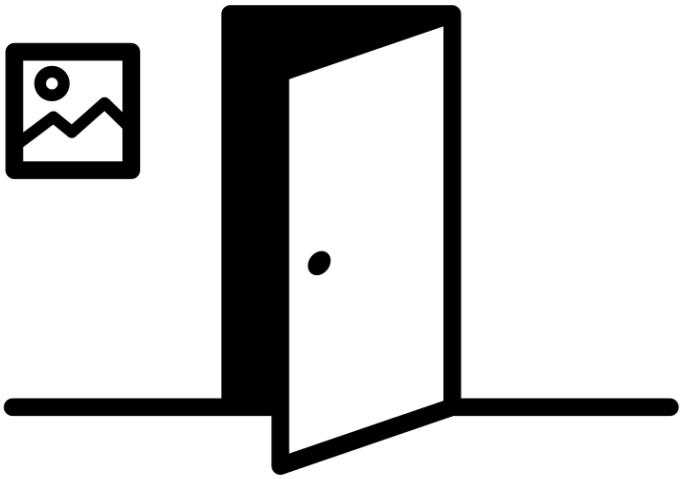

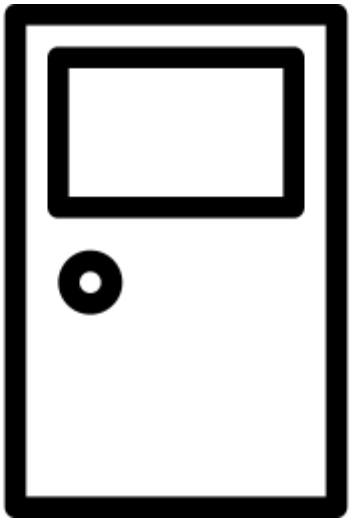

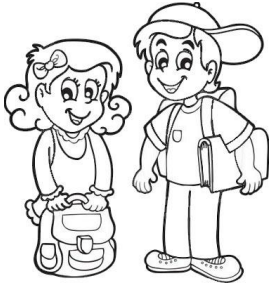

❖ **در بین تصاویر زیر ،کدام ها باز هستند؟ داخل خط بسته بگذار.**

نام نو آموز: **تاریخ:**

نام مربی: **مفاهیم ریاضی**

دور-نزدیک

❖ **نزدیک ترین ستاره را به ماه رنگ کن.**

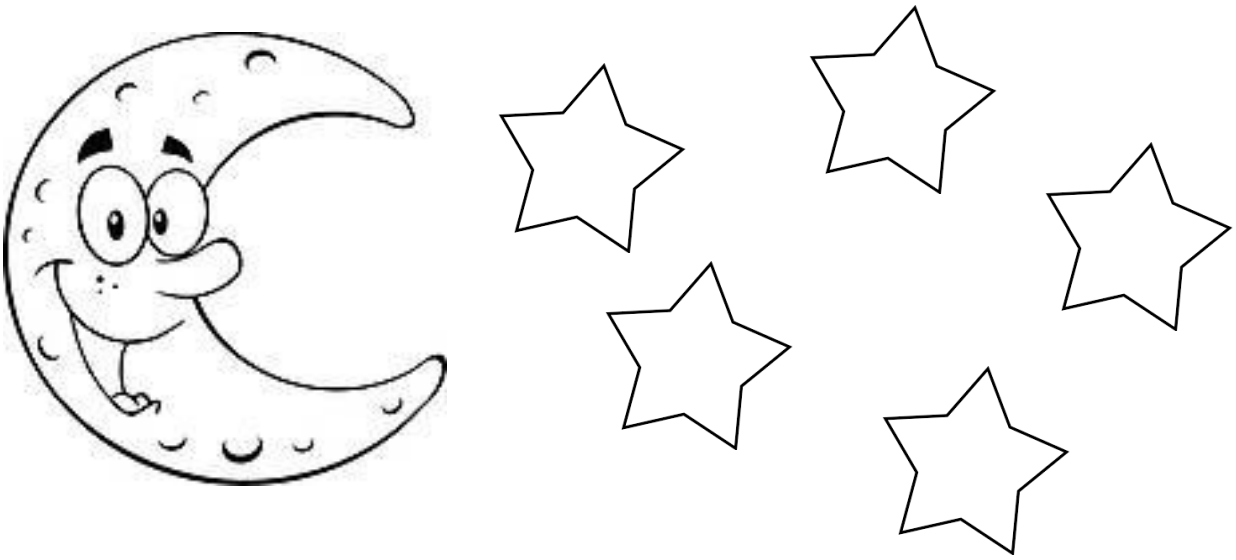

❖ **دور ترین پروانه از گل را رنگ کن.**

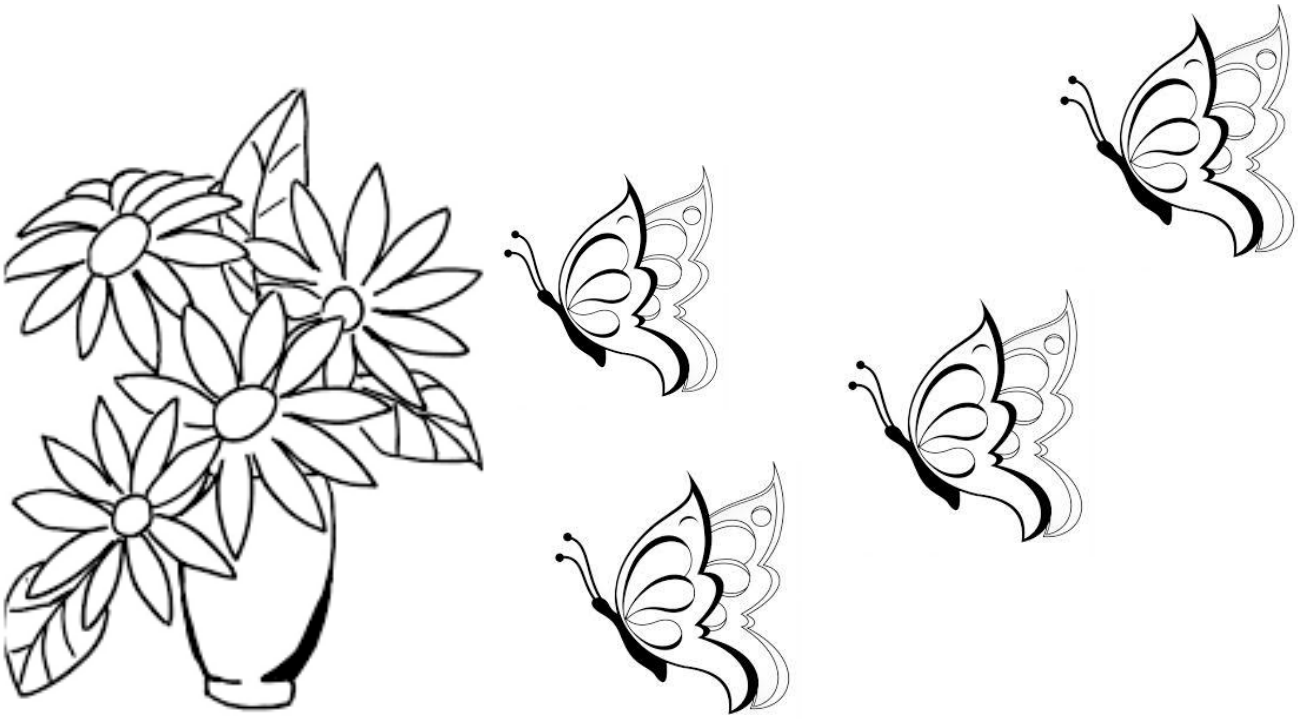

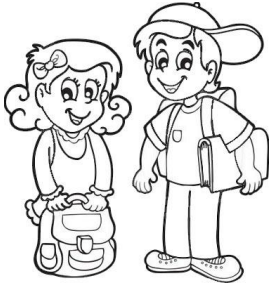

نام نو آموز: **تاریخ:**

نام مربی: **مفاهیم ریاضی**

تقارن

❖ **نیمه دیگر شکل های زیر را بکش.**

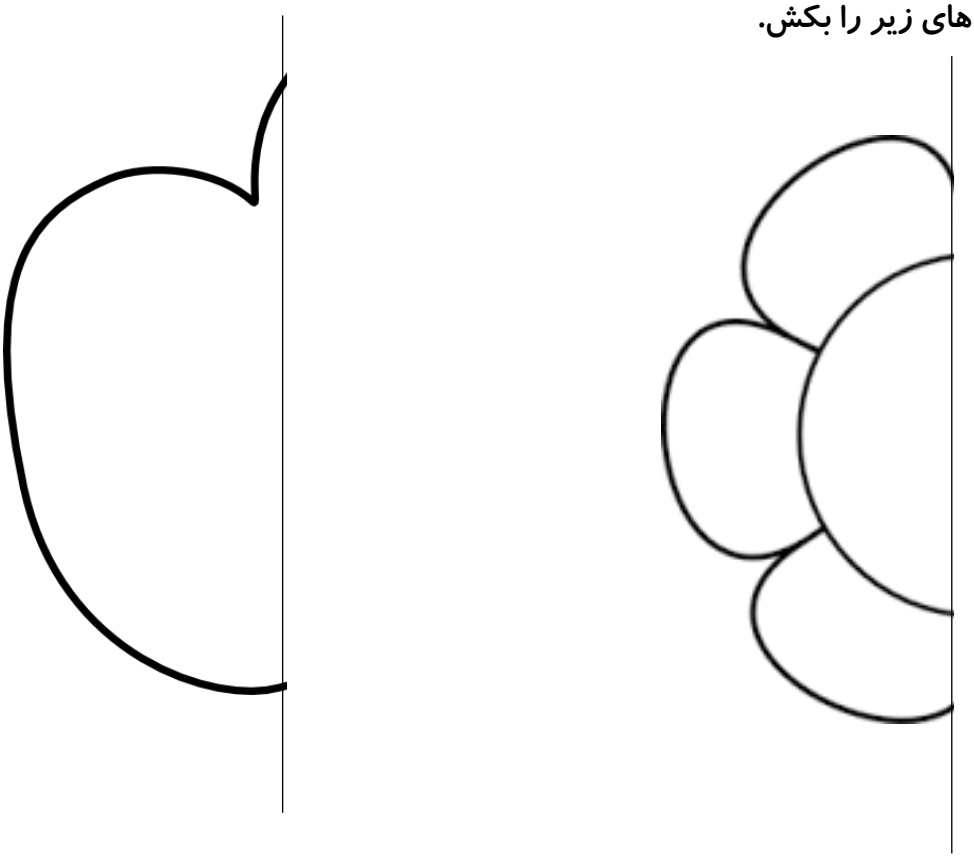

❖ **تصاویری که دو نیمه آنها مساوی است را داخل خط بسته قرار بده.**

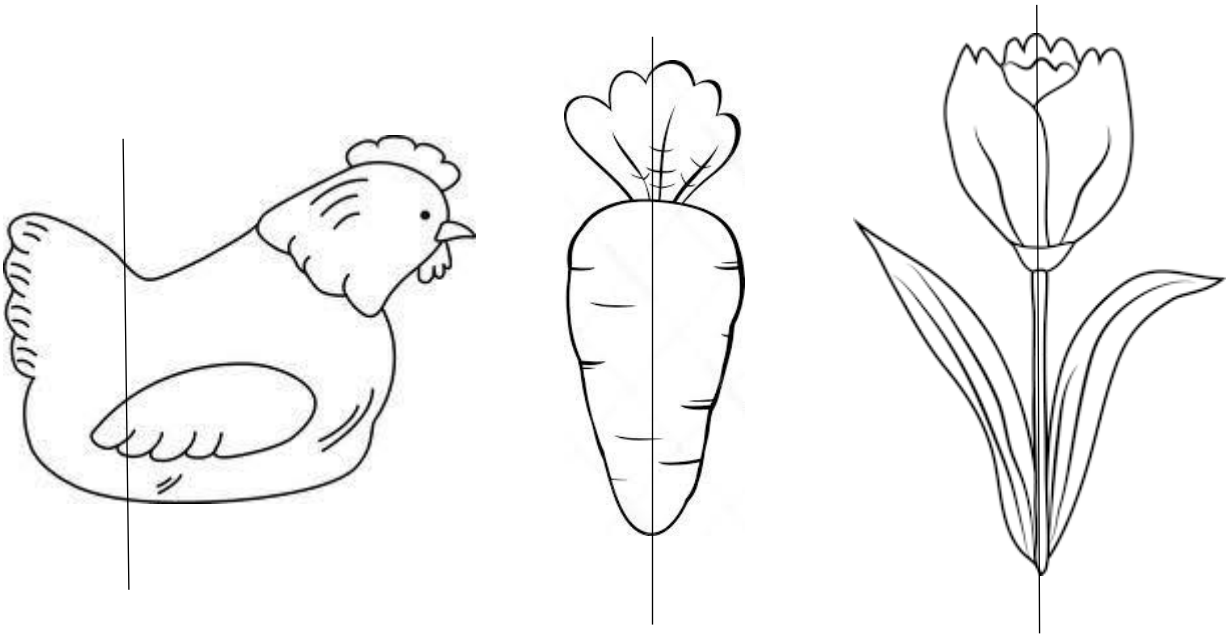

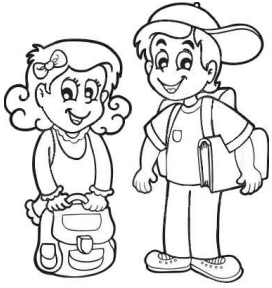

نام نو آموز: **تاریخ:**

نام مربی: **مفاهیم ریاضی**

وسط

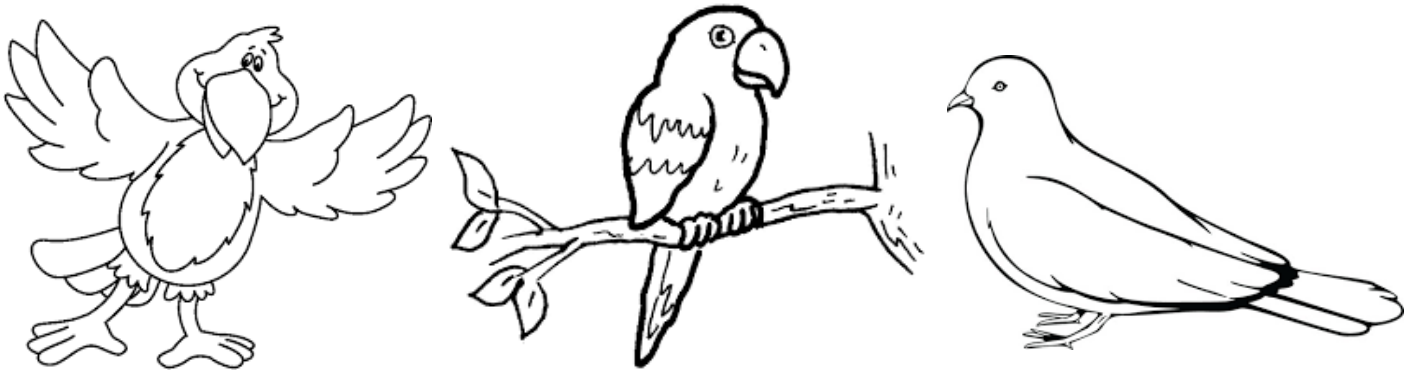

❖ **بین کبوتر و کلاغ چه پرنده ای قرار گرفته؟ آن را رنگ بزن.**

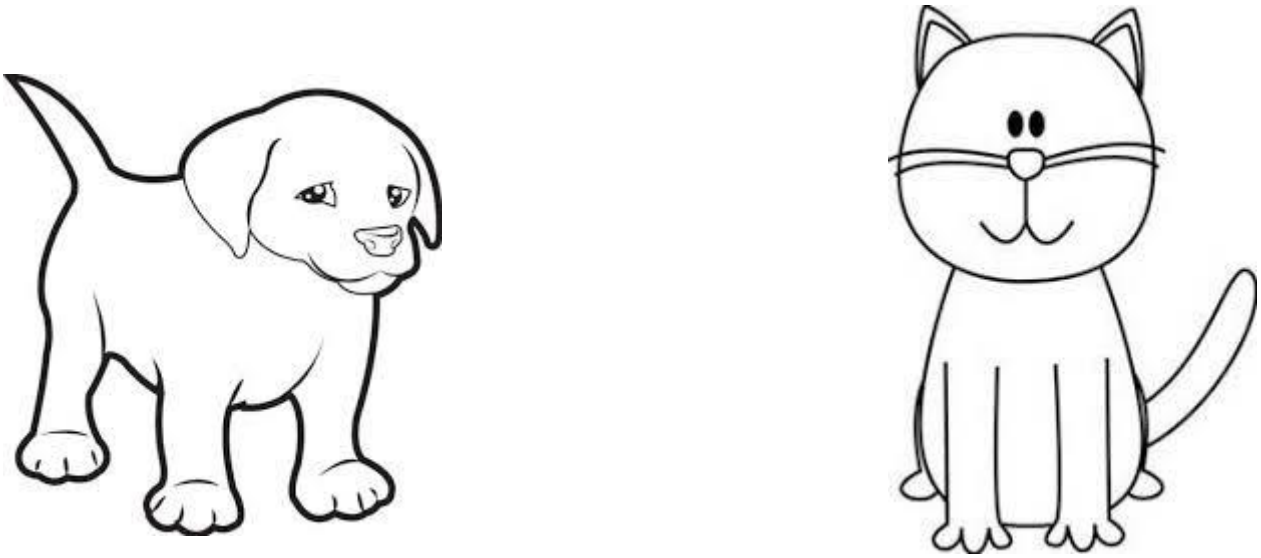

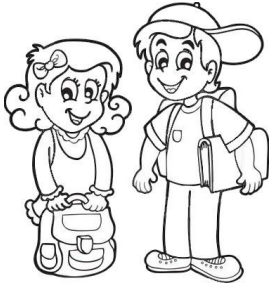

❖ **بین سگ و گربه یک موش نقاشی کن.**

نام نو آموز: **تاریخ:**

نام مربی: **مفاهیم ریاضی**

تناظر یک به یک

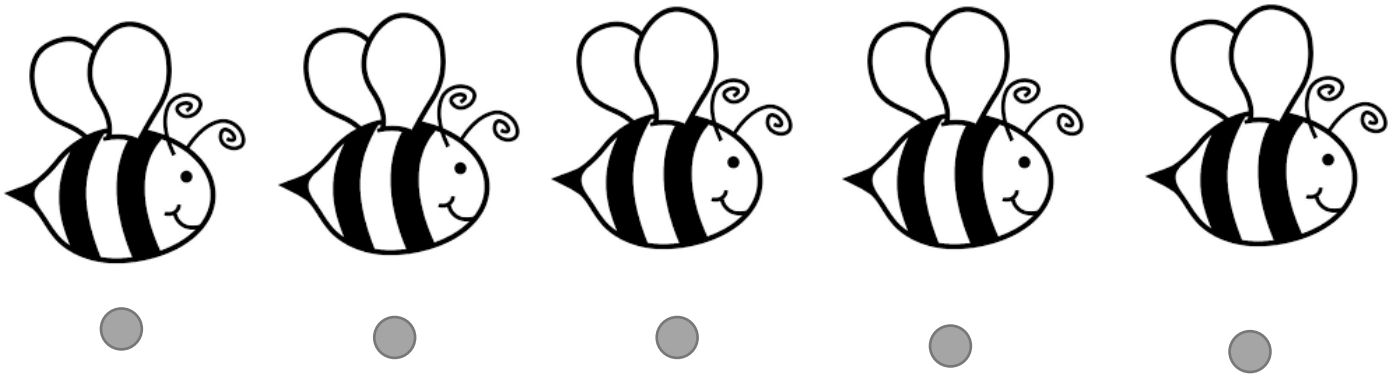

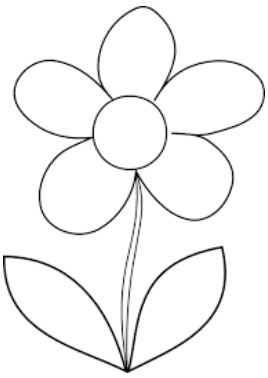

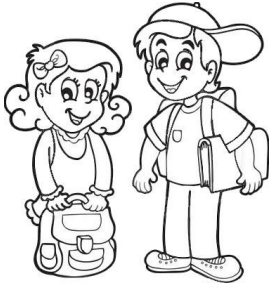

❖ **برای هر زنبور یک گل نقاشی کن و هرکدام را با یک خط به آن وصل کن.**

نام نو آموز: **تاریخ:**

نام مربی: **مفاهیم ریاضی**

مخالف

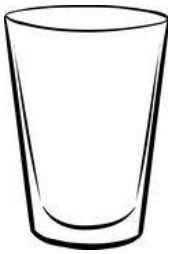

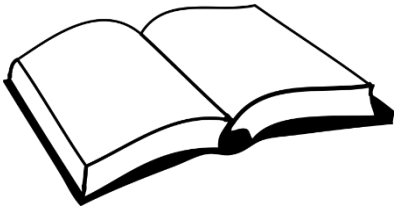

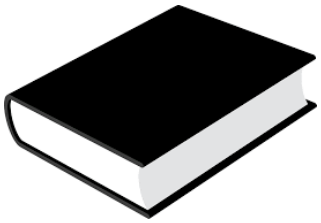

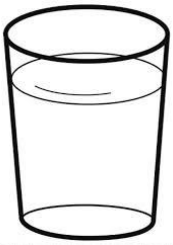

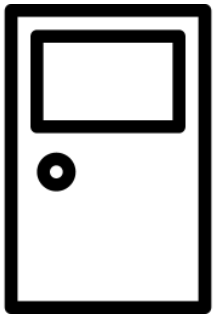

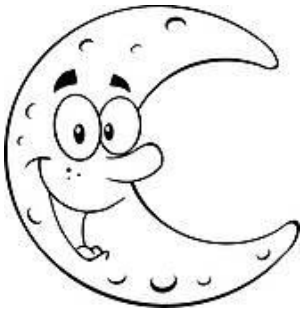

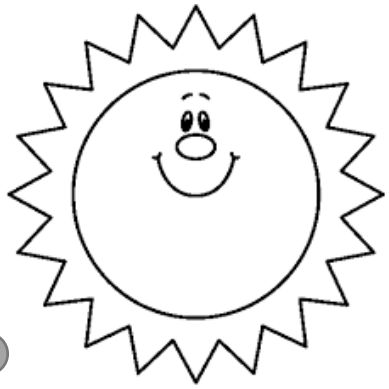

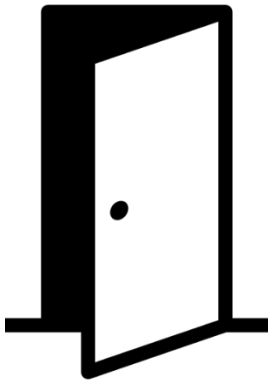

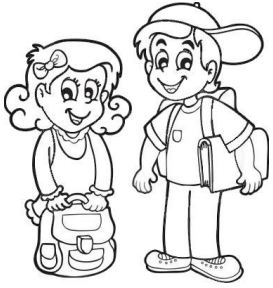

❖ **مخالف هارا به هم وصل کن.**

نام نو آموز: **تاریخ:**

نام مربی: **مفاهیم ریاضی**

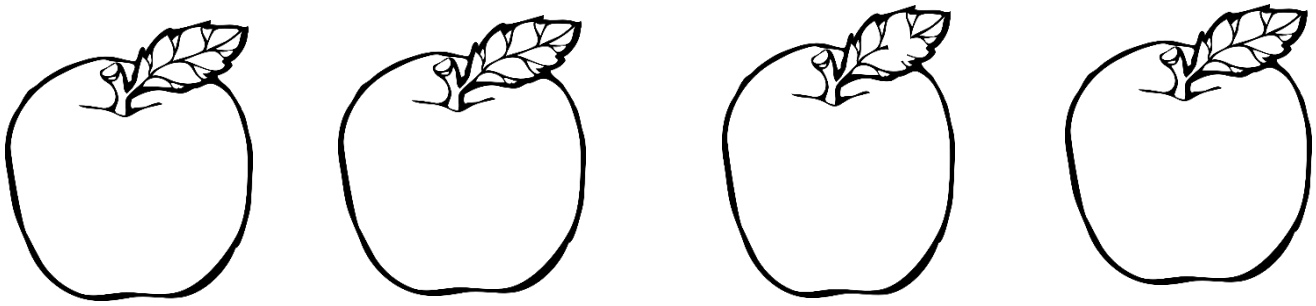

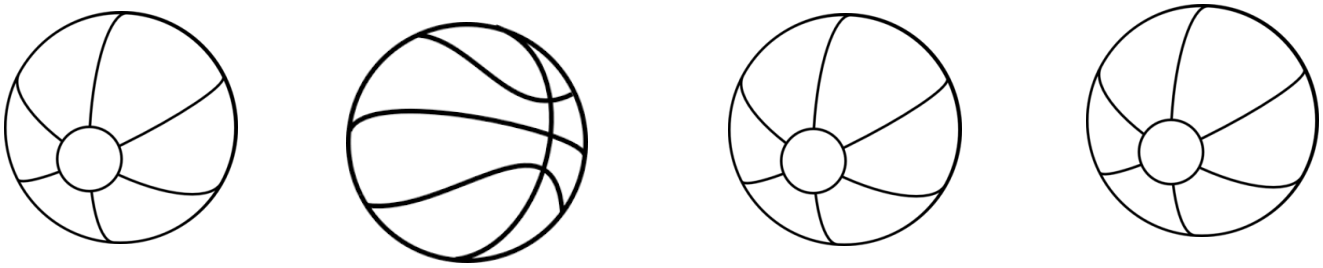

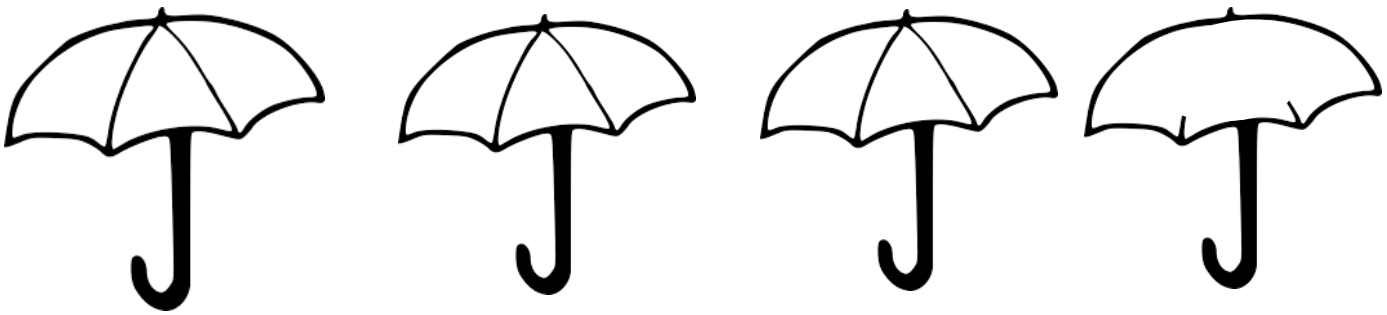

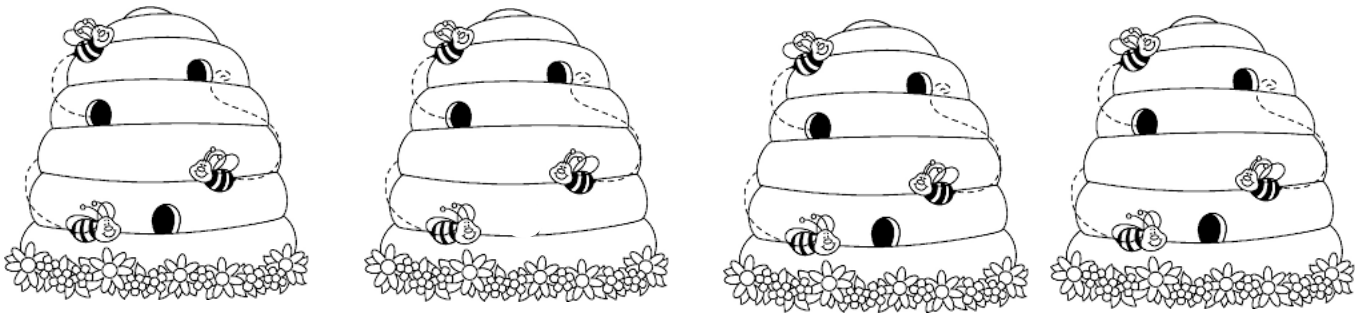

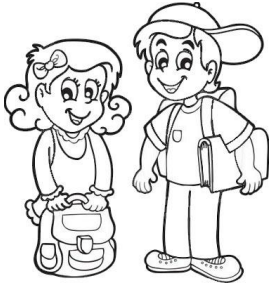

شباهت-تفاوت

❖ **در هر ردیف شکلی که با بقیه فرق دارد را رنگ بزن.**

نام نو آموز: **تاریخ:**

نام مربی: **مفاهیم ریاضی**

پهن و باریک

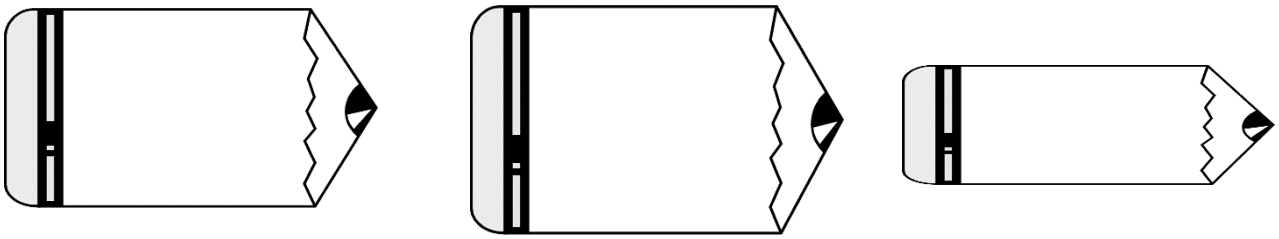

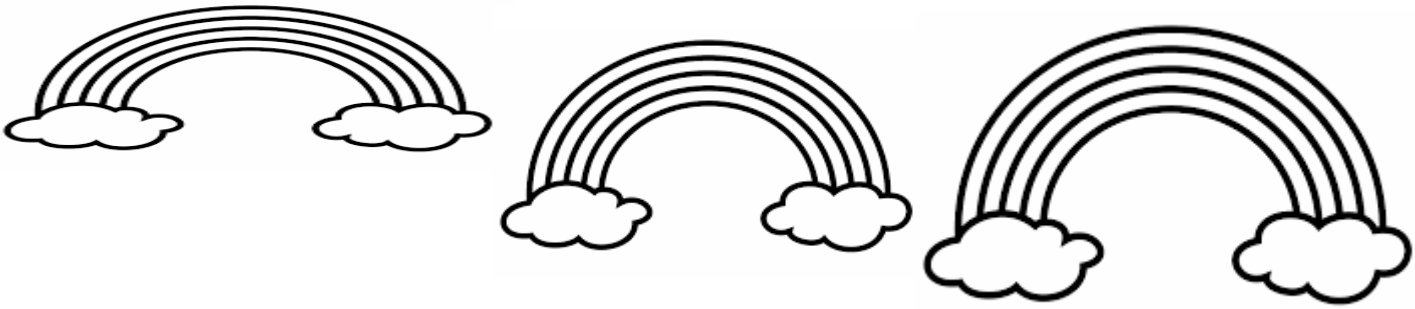

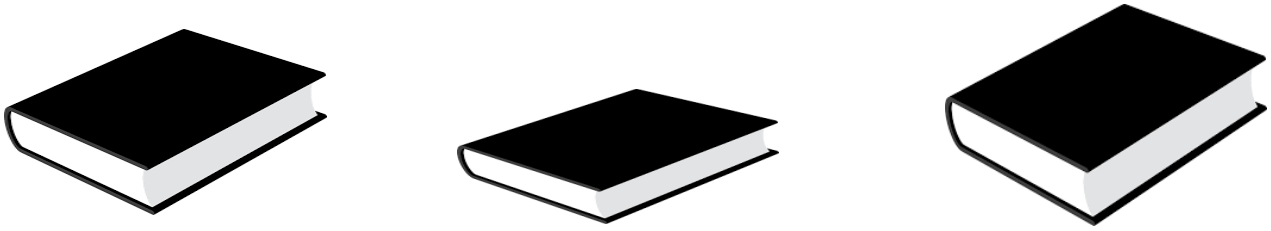

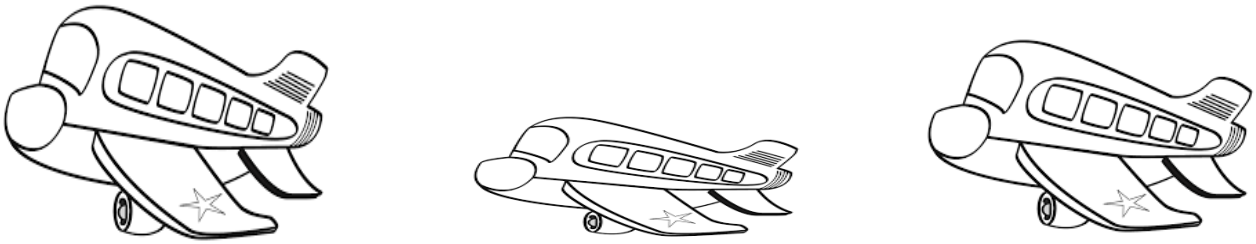

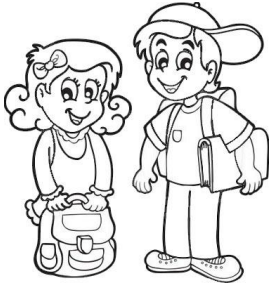

❖ در هر ردیف تصویر پهن تر را آبی و تصویر باریک تر را سبز کن.

نام نو آموز: **تاریخ:**

نام مربی: **مفاهیم ریاضی**

خط راست

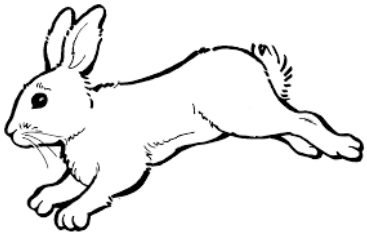

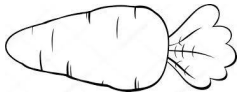

❖ **خرگوش را با خط راست به هویج برسان.**

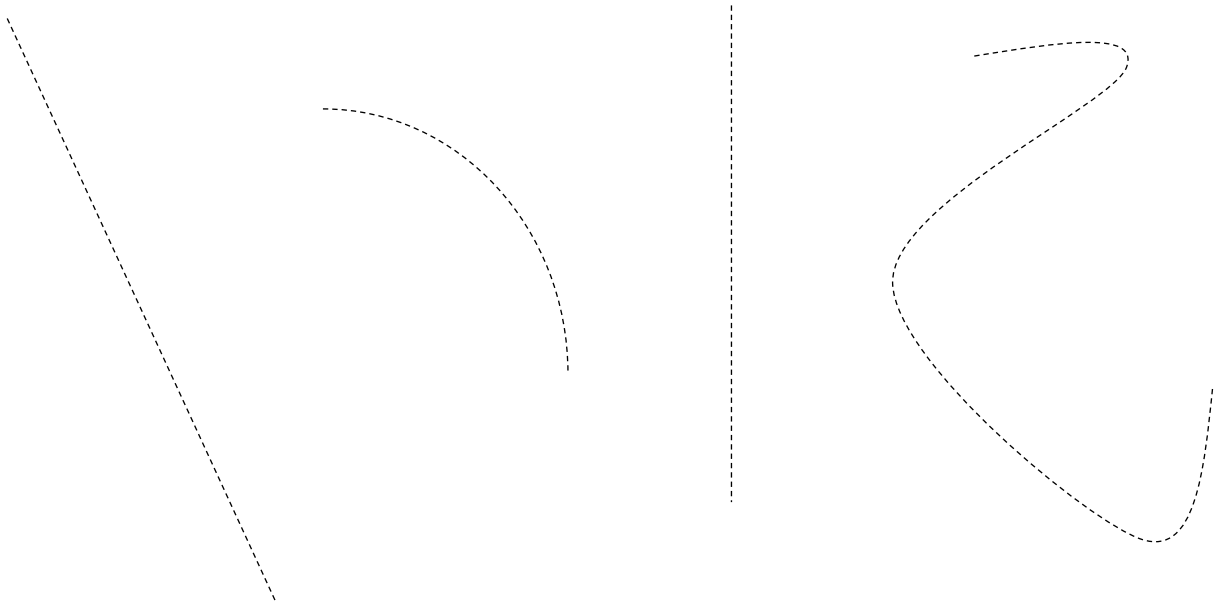

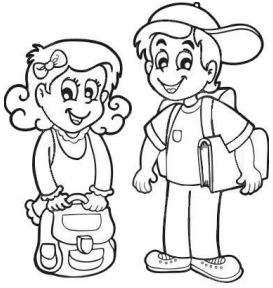

❖ **خط های راست را پررنگ کن.**

نام نو آموز: **تاریخ:**

نام مربی: **مفاهیم ریاضی**

خط خمیده (منحنی)

❖ **سنجاب را با خط خمیده به فندق برسان.**

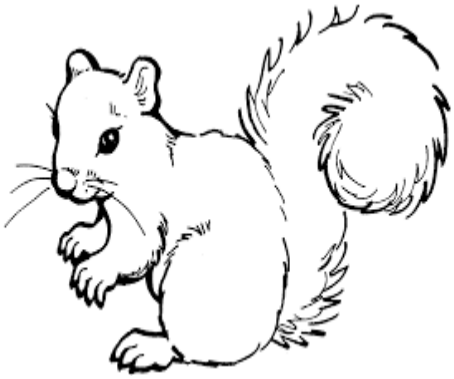

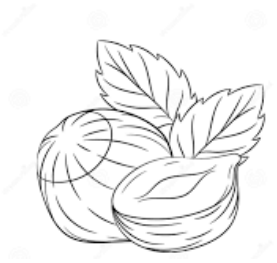

❖ **خط های خمیده را پررنگ کن.**

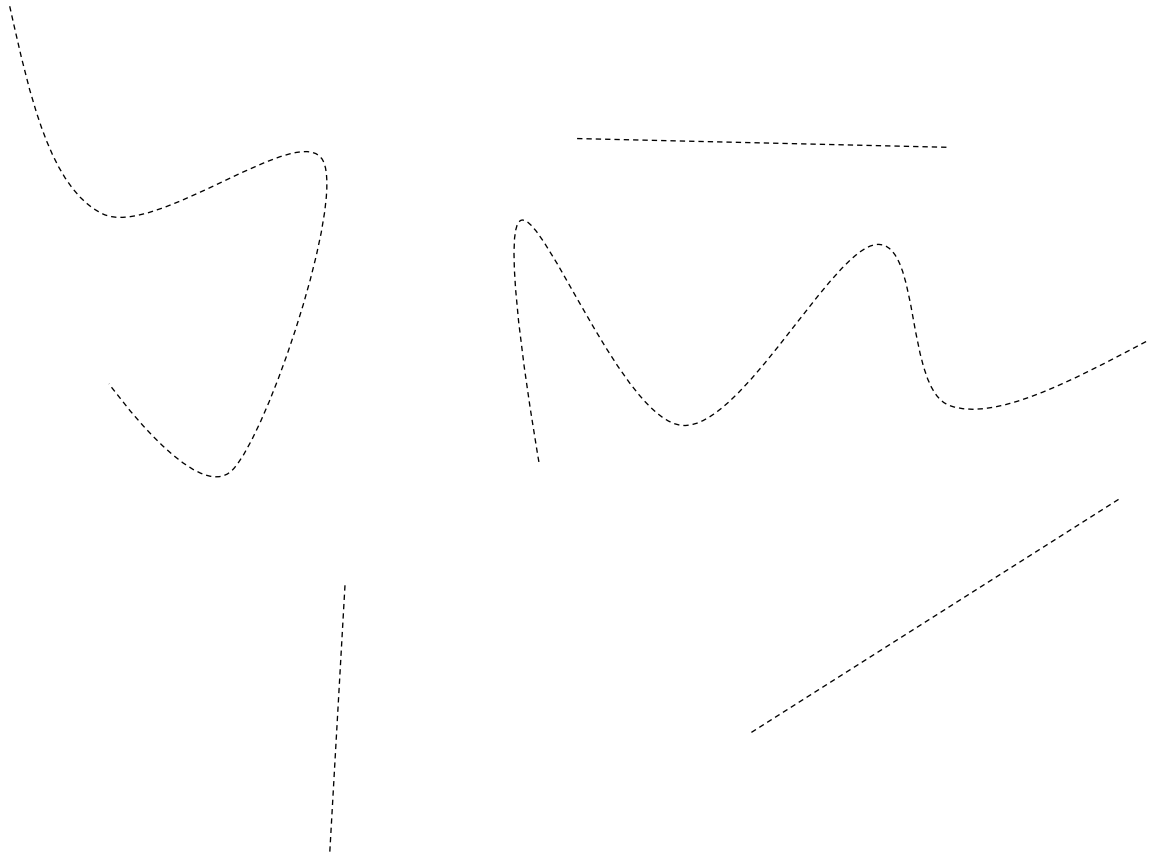

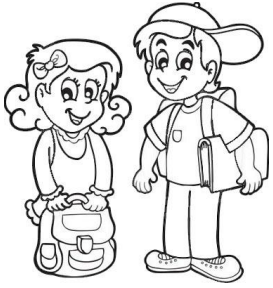

نام نو آموز: **تاریخ:**

نام مربی: **مفاهیم ریاضی**

خط شکسته

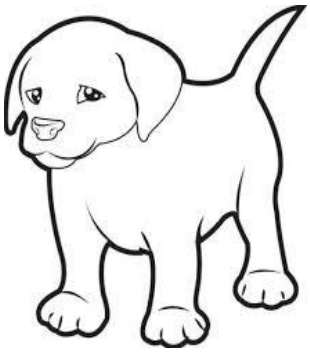

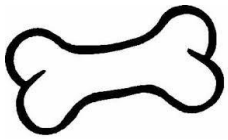

❖ **سگ را با خط شکسته به استخوان برسان.**

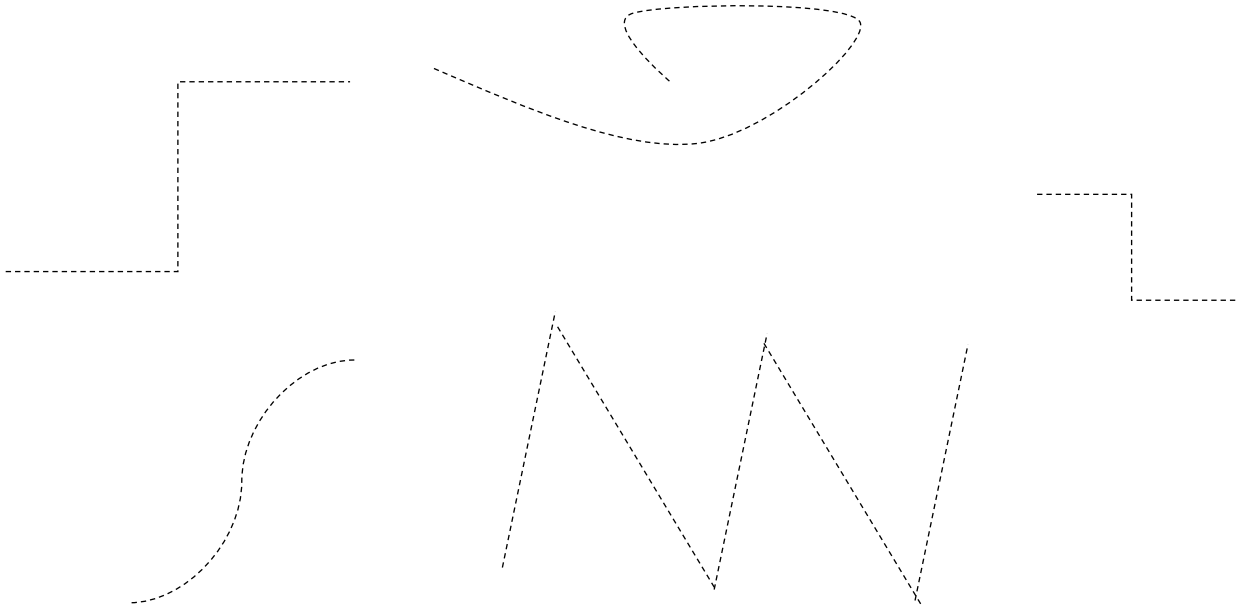

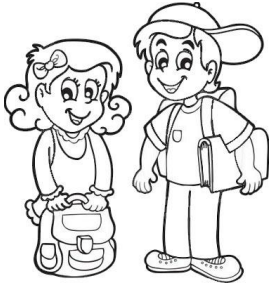

❖ **خط های شکسته را پررنگ کن.**

نام نو آموز: **تاریخ:**

نام مربی: **مفاهیم ریاضی**

رابطه

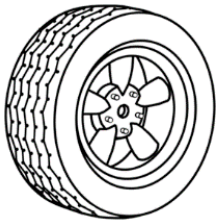

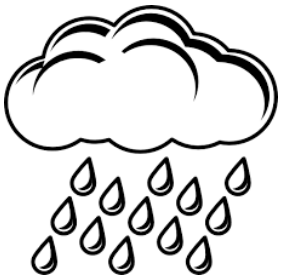

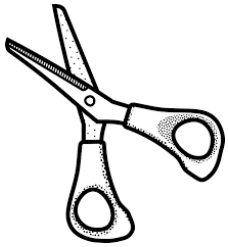

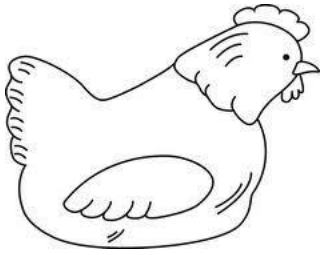

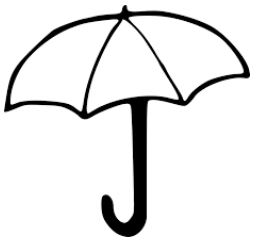

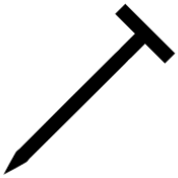

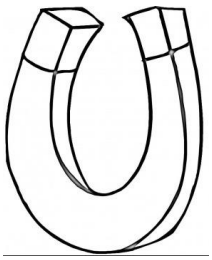

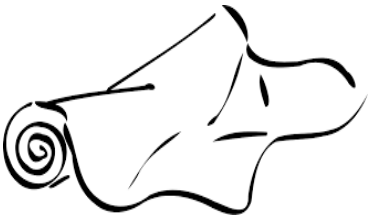

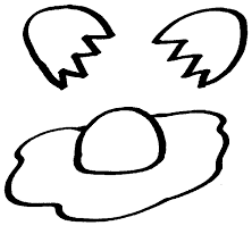

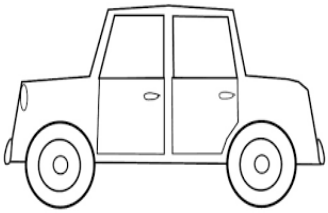

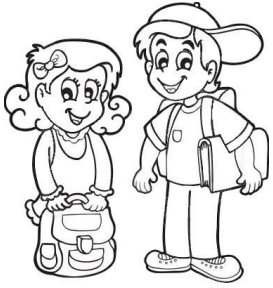

❖ **تصاویر مرتبط به هم را وصل کن.**

نام نو آموز: **تاریخ:**

نام مربی: **مفاهیم ریاضی**

اشکال ناقص-کامل

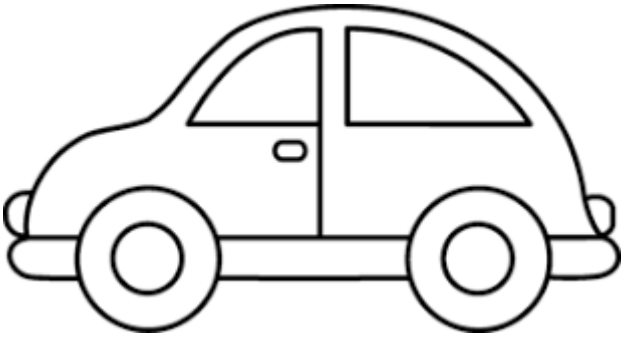

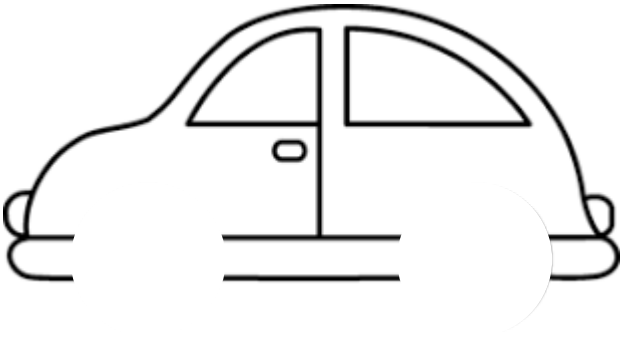

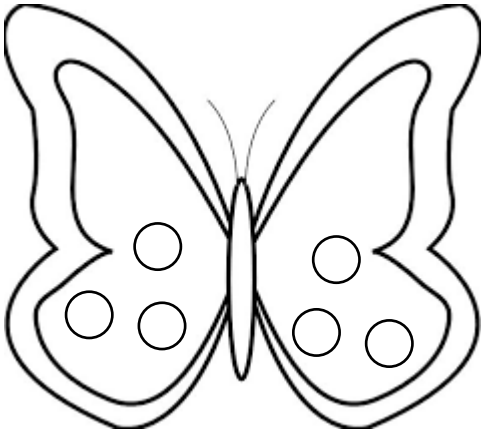

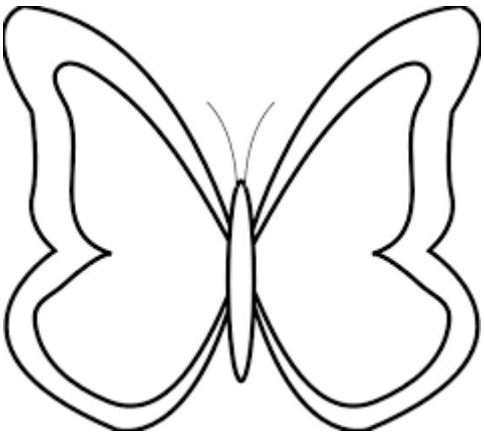

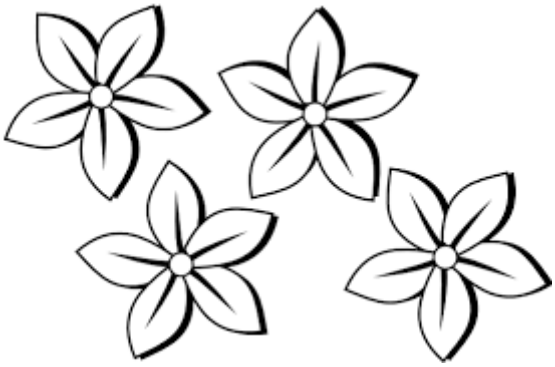

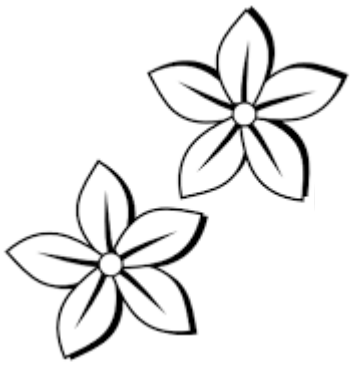

❖ **تصاویر زیر را مانند نمونه کامل کنید.**